www.mathe-lernen.net

Kongruenz

a) Zeichne 3 kongruente Kreise

b)

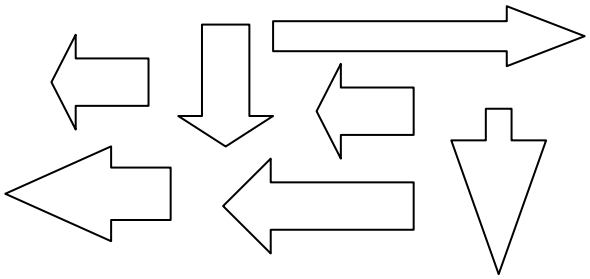

Zeichne 2 kongruente Rechtecke

Gibt es hier ein deckungsgleiches Paar?

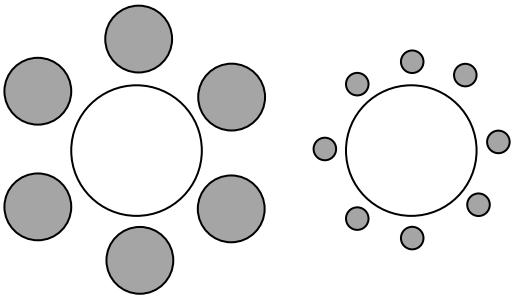

Sind die weißen Kreise kongruent?

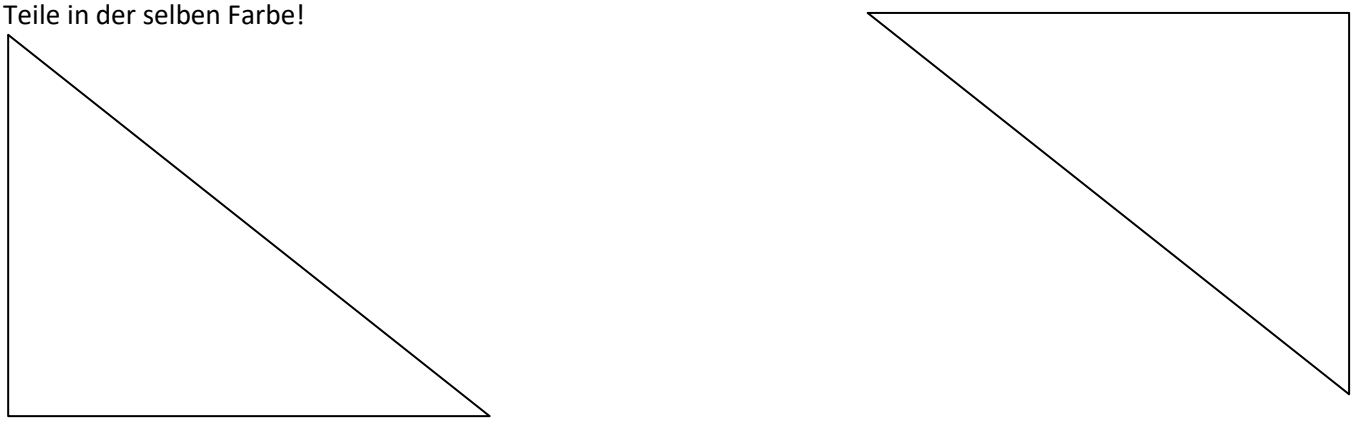

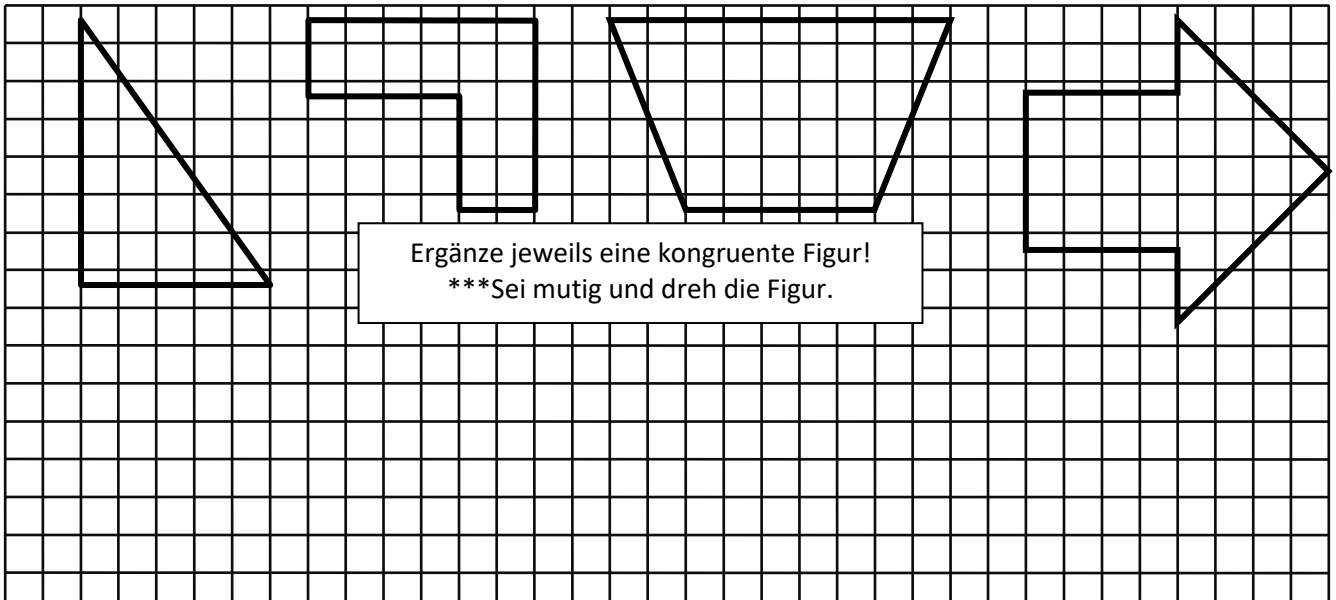

Sind das kongruente Dreiecke? Miss ihre Seitenlängen und ihre Innenwinkel! Färbe alle einander entsprechenden Teile in der selben Farbe!

Ergänze jeweils eine kongruente Figur!
***Sei mutig und dreh die Figur.

Finde kongruente Figuren!

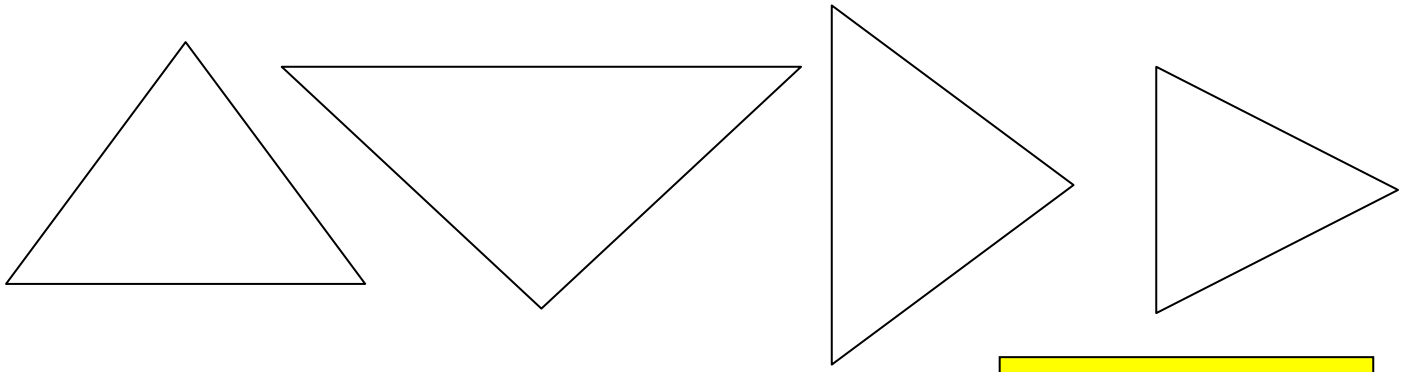

www.mathe-lernen.net

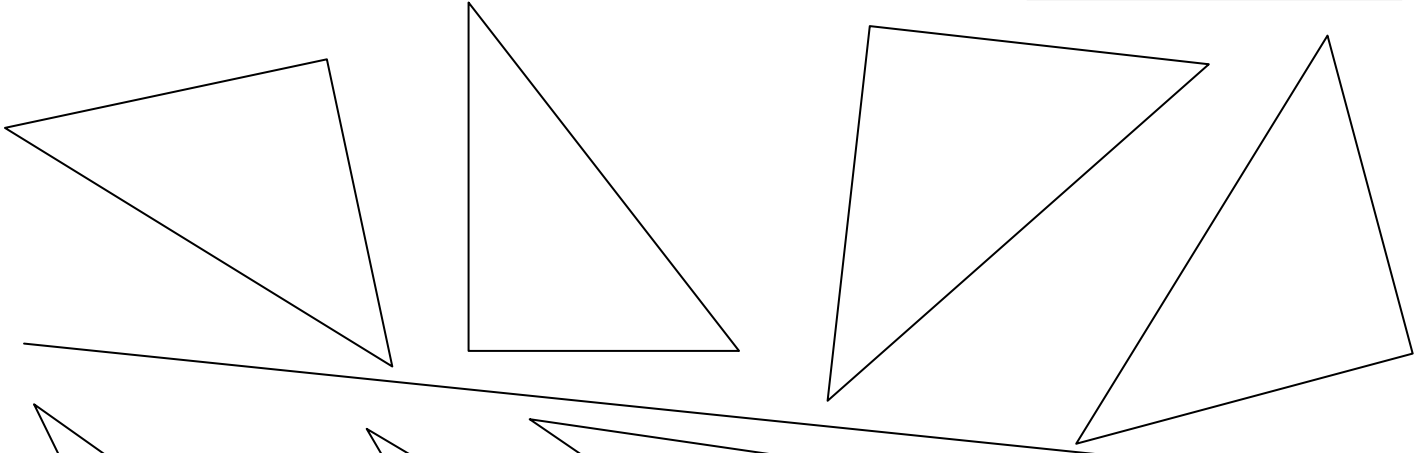

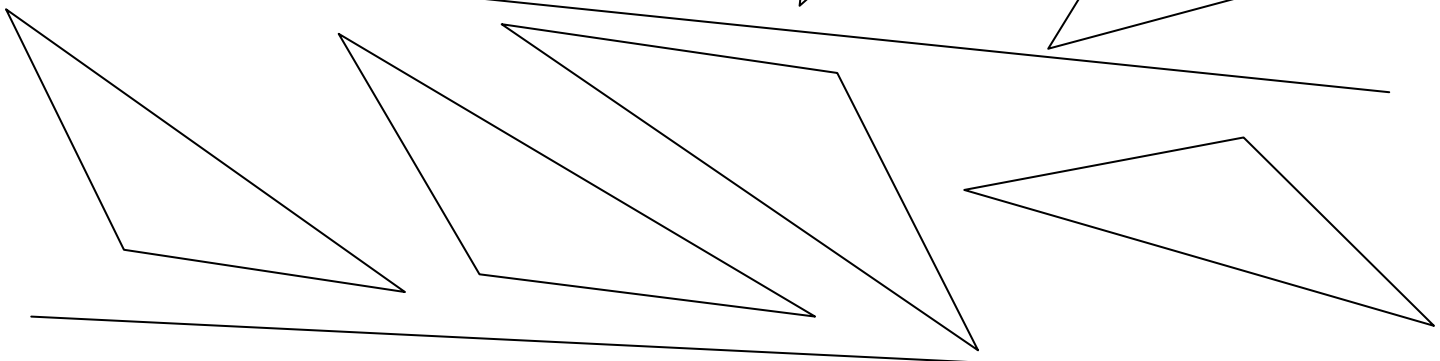

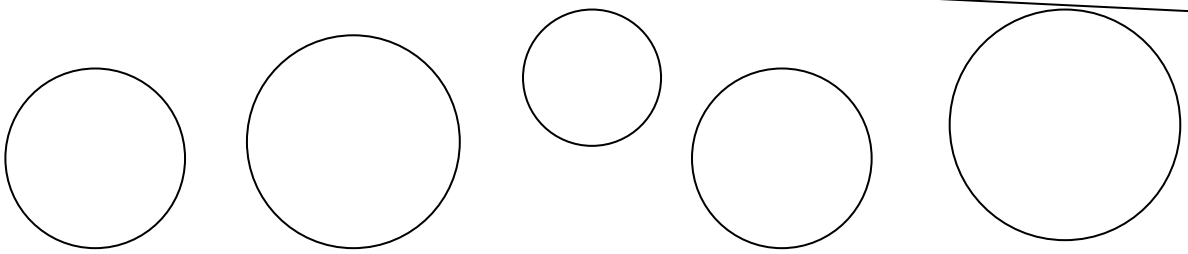

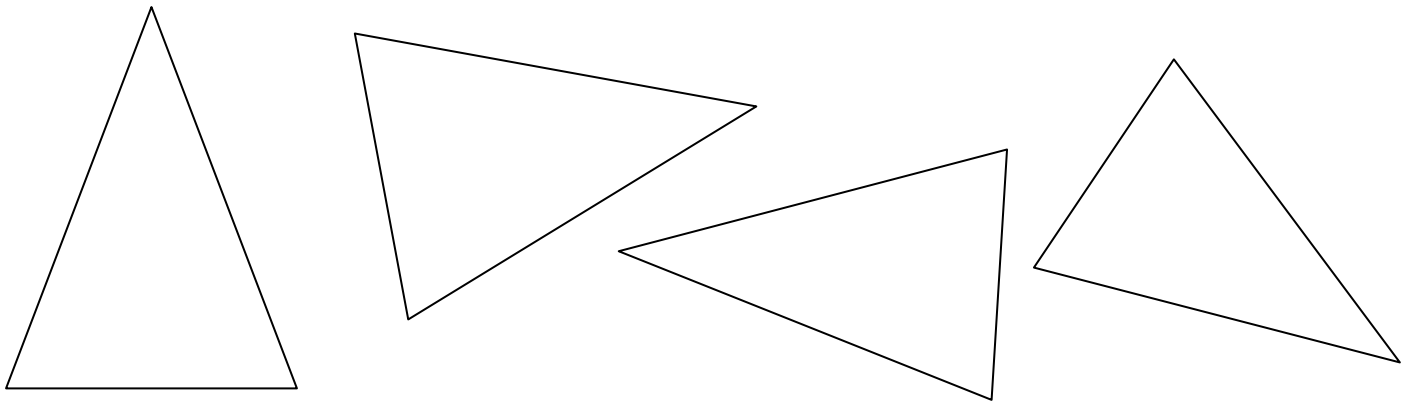